DĚTSKÉ STRÁNKY

ALGEBROGRAMY PRO DĚTI

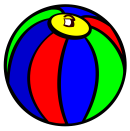	+	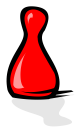	=	5
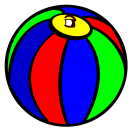	+	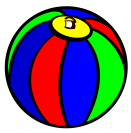	=	4
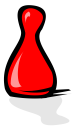	+	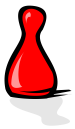	=	6
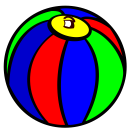	+	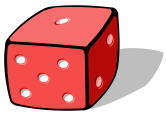	=	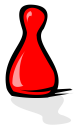
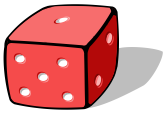	+	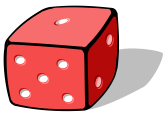	=	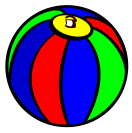
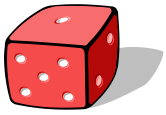	+	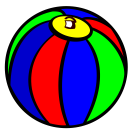	=	3

Jaká čísla se skrývají pod obrázky?

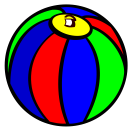	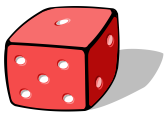	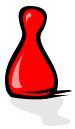

www.detskestranky.cz © imprimis